新編 新しいみんなの公民

ワークブック

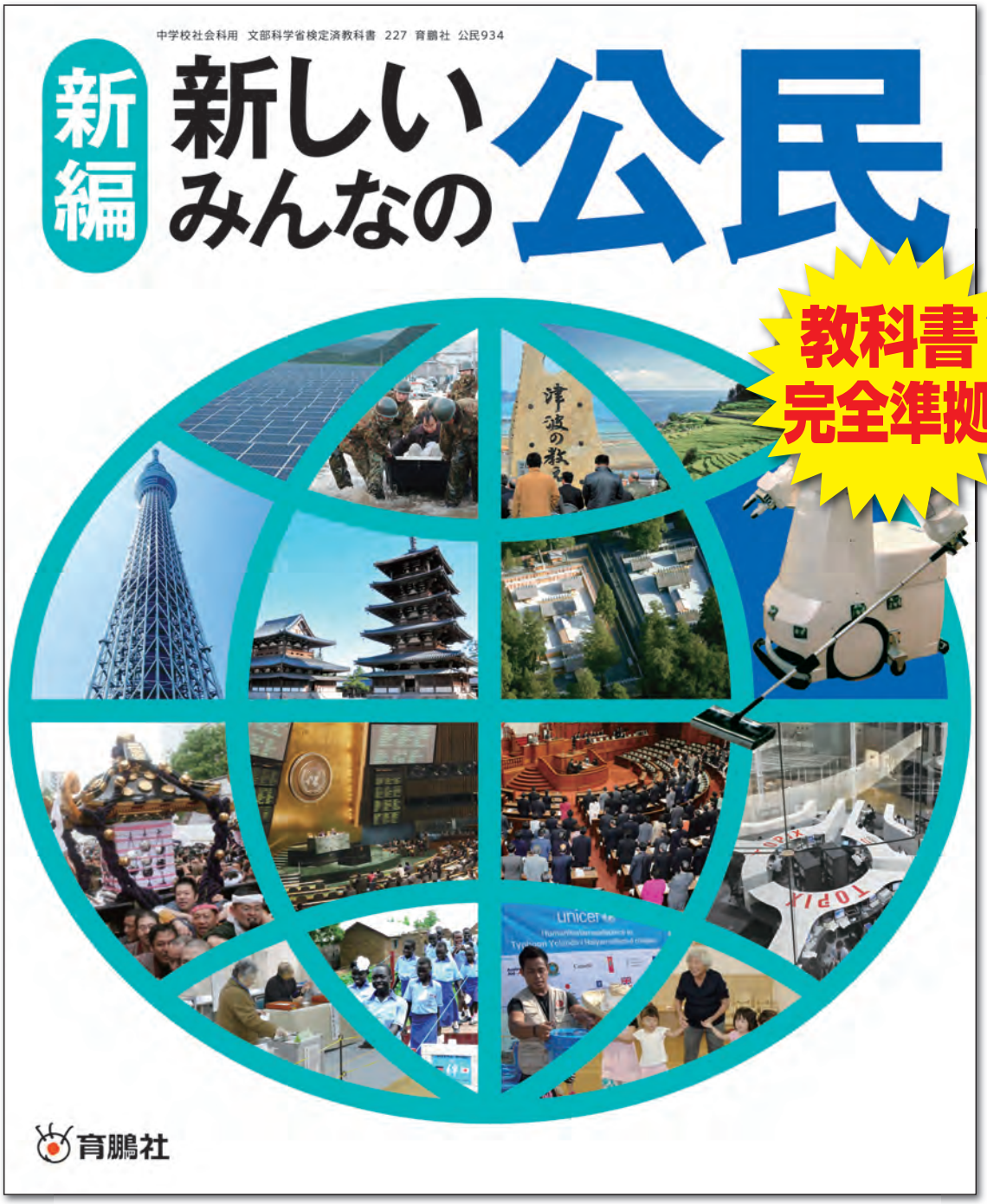

育鵬社

1～4 世界とかかわる私～家族と郷土

学習日　　月　　日　正答数　20問中　問　教科書 P.12～19

ホップ　基本事項の確認

1 次の各問いに答えなさい。

(1)　グローバル化によって，各国が自国の得意な分野の商品を輸出し，他国から別の商品を輸入することを何といいますか。

(2)　自国の歴史や伝統や文化を踏まえ，アイデンティティーを確認しつつ，他国との良好な関係を築いてゆく資質をもった人材を何といいますか。

ホップ　1
(1)
(2)

2 次の文の①～④にあてはまる言葉を，あとの［　］から選んで書きなさい。

さまざまな（　①　）によって情報が人々の行動に影響をあたえ，情報そのものが価値をもつ社会を（　②　）という。インターネットに代表される（　③　）（情報技術）の発達は，高度情報通信ネットワーク社会を進展させ，（　④　）だけでなく政治や社会のしくみ，日常生活を変えるといわれている。

経済	福祉	ＩＴ	新聞	多文化社会
歴史	法律	メディア	放送	情報社会

2
①
②
③
④

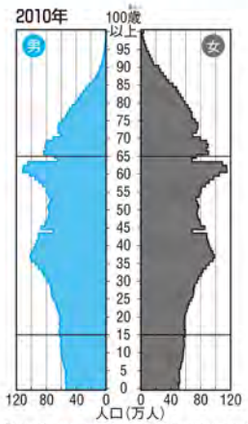

3 右のグラフを見て，次の各問いに答えなさい。

【総務省統計局「国勢調査」「人口推計年報」】

(1)　右のグラフの年齢別の人口比について次の問いに答えなさい。

①　15歳以下の年齢の人口を全体の人口と比較した場合の特徴を**漢字３字**でどういいますか。

②　65歳以上の人口を全体の人口と比較した場合に読み取れる特徴を**漢字３字**でどういいますか。

③　①と②が進行した社会を何といいますか。

(2)　日本の家族構成のうち，増加している家族構成を**漢字３字**で答えなさい。

(3)　私たちが，そのなかでさまざまな人たちと出会い，生活する家族や学校，地域社会，企業，国家などの集団を何といいますか。

(4)　自己の形成に大きな役割をはたすとともに，一生にわたって大きな精神的支えとなる，自分が生まれ育った土地のことを何といいますか。

3
①
(1)②
③
(2)
(3)
(4)

ステップ　基礎力の定着

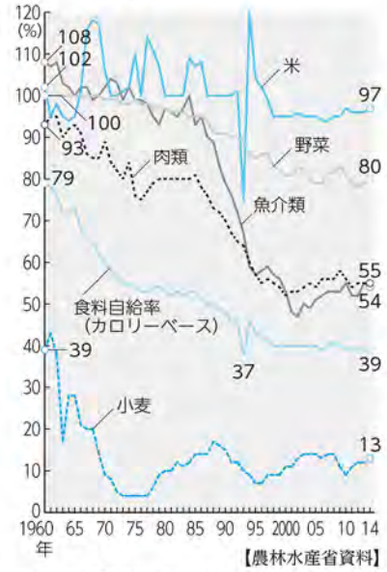

1 右のグラフを見て，次の問いに答えなさい。

(1)　右のグラフは，品目別に，その食料が自国（日本）でどれだけ作られているかという割合の推移を示しています。この割合を何といいますか。

(2)　右のグラフについて説明した次の文の（　　）にあてはまる言葉をあとの［　］から選んで書きなさい。

日本のように(1)の割合が（　①　）く，食料を輸入に依存する度合いが（　②　）い国では，食料を輸出している国が不作になれば，たちまちに食料が手に入りにくくなる。

【農林水産省資料】

上のグラフから，1980年代後半から1990年代前半にかけて，肉類と（　③　）の(1)の割合が急激に下がっていることがわかる。

高	低	米	小麦	魚介類

ステップ　1
(1)
①
(2)②
③

2 右のグラフを見て，次の問いに答えなさい。

(1)　家族の基本的な原則とは何ですか。次の文の①・②にあてはまる言葉を答えなさい。

（　①　）の尊厳と（　②　）の本質的平等。

(2)　地域社会の人間的なつながりがうすくなっている背景として適切でないものを，次の**ア**～**エ**から１つ選び，記号で答えなさい。

ア　地域社会がベッドタウン化したこと。
イ　情報空間が拡大し，近所の住民が身近な存在でなくなったこと。
ウ　三世代の同居や近居の価値が見直されつつあること。
エ　地域よりも個人の生活を重視する傾向が強くなっていること

2
(1)①
②
(2)

記述のHint
トラブルをさけるために気をつけるべきことを三つに分けて，考えましょう。

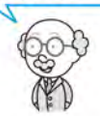

ジャンプ　記述力アップ

「ネット社会」に参加する市民がおたがいに尊重すべき「情報モラル」において行う具体的な行動を，次の言葉を使って50字以内で説明しなさい。**［プライバシー，正しい情報，著作権］**

									10										20
									30										40
									50										

1 内閣と議院内閣制

ホップ　基本事項の確認

1

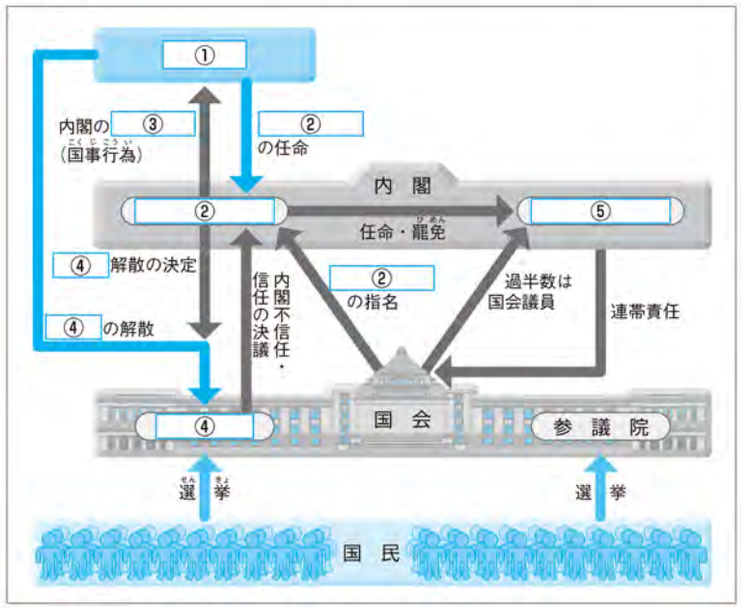

次の文の①～⑤にあてはまる言葉をあとの［　　］から選び，答えなさい。

助言と承認	国務大臣	天皇
内閣総理大臣	裁判所	衆議院

2 次の各問いに答えなさい。

(1) 国務大臣が集まって行う，行政の運営のための会議を何といいますか。

(2) 内閣が国会の信任に基づいて成立し，国会に対して連帯して責任を負う制度のことを何といいますか。

(3) 内閣の行政が誤っていたり，責任を怠っていると判断した場合に，衆議院が行う決議を何といいますか。

(4) (3)が可決された場合に，内閣が10日以内に行うように定められていることは何ですか。2つ答えなさい。

ホップ

1
①
②
③
④
⑤

2
(1)
(2)
(3)
(4)

ステップ　基礎力の定着

1

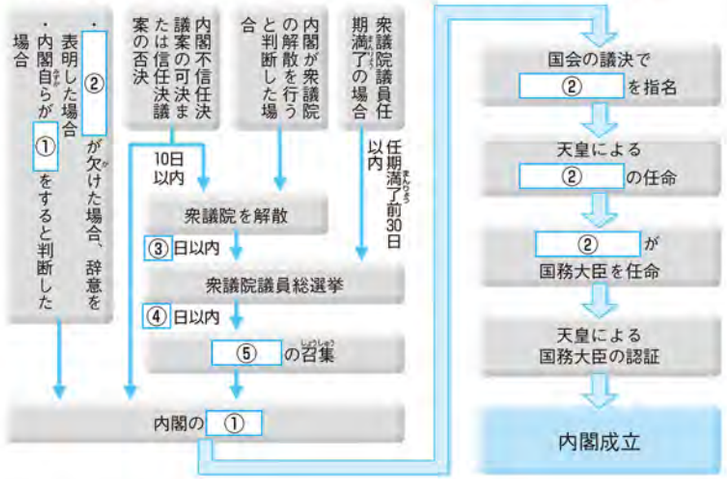

次の図の①～⑤にあてはまる語句または数字を答えなさい。

2 次の各問いに答えなさい。

(1) 次の①～③の説明にあたる省庁をあとの**ア**～**オ**からそれぞれ1つずつ選び，記号で答えなさい。

① 自衛隊などを管轄しており，2007年に庁から省に格上げされた。

② 国民を悪質な商売や売買契約などから守るため，2009年に内閣府の管轄下に発足した。

③ 国内の観光をよりよくするため，国土交通省が管轄する庁として2008年に発足した。

ア 文部科学省　**イ** 消費者庁　**ウ** 環境省
エ 観光庁　**オ** 防衛省

(2) 日本の議院内閣制は，どこの国を参考にした制度ですか。

(3) 議院内閣制と大統領制の両方の要素をあわせもつ国はどこですか。

ステップ

1
①
②
③
④
⑤

2
(1)①
②
③
(2)
(3)

ジャンプ　記述力アップ

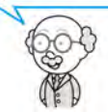

アメリカの大統領制が，日本の議院内閣制と異なる点を次の言葉を使って40字以内で説明しなさい。**［解散権，不信任の決議権］**

記述の Hint
議会と大統領は相互に独立しています。

第4章の仕上げ

入試問題にチャレンジ！

得点　　/100

1

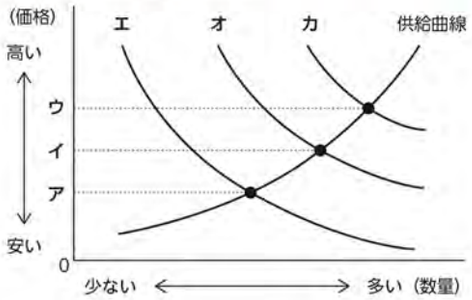

図1　需要量の変化と価格の関係

次の図と表や資料を見て，あとの各問に答えなさい。【秋田　改】

・需要・供給と価格に関連した問題である。

(1)　市場価格のうち，**図1**の**ア**～**ウ**のように，曲線が交わるときの価格の名称を書きなさい。ただし，**エ**～**カ**は需要曲線である。

(2)　**図1**を，**表1**の事例を用いて説明した次の文の［A］と［B］にあてはまるものを，**図1**の**ア**～**カ**から1つずつ選んで記号を書きなさい。

> 通常，金曜日は木曜日よりも宿泊者の増加が見込まれるので，その需要曲線は［A］になる。だから，価格は**イ**から［B］に動く。

表1　あるホテルの宿泊価格

宿泊する曜日	価格（1名分）
木曜日	図1の　イ
金曜日	図1の［B］

表2　社会保障の比較(%)

	国民負担率	社会保障支出の*比率
日本	38.3	31.8
a国	30.3	24.1
b国	53.2	38.1
c国	62.5	43.0

*国の歳出に占める割合。(厚生労働省資料からの作成)

図2　b国を基準とした社会保障の比較

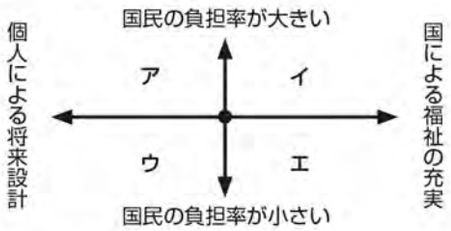

・社会保障に関連した問題である。

(3)　**表2**の日本の社会保障の内容の当てはまるものを，二つ選んで記号を書きなさい。

ア　公的扶助　　**イ**　公衆衛生

ウ　科学技術振興　**エ**　平和維持活動

(4)　**図2**の**ア**～**エ**の区分は，社会保障の特色を示し，「●」は**表2**のb国を示している。日本の区分を，一つ選んで記号を書きなさい。

(5)　b国の社会保障の特色が，**イ**に区分されるための新たな政策のうち，歳入面からの政策を具体的に書きなさい。

1　各10点

(1)

(2)

(3)

(4)

(5)

2 Kさんは長野オリンピックが開催されたころのわが国の様子について調べた。次の カードは，Kさんの班が調べた内容をまとめたものである。【大阪　改】

> 1998（平成10）年　長野オリンピック
>
> この大会が開催された年に成立した内閣は，長期にわたりあ景気が低迷する中，国債を発行して資金の借り入れを行った。国債は国の借金であり，返済しなければならない借金の総額はい国債残高と呼ばれている。1998年度，国債残高は当時のＧＤＰ（国内総生産）の50％を超えた。

(1)　次の文は，あ景気の調節について説明したものである。文中の下線部**ア**～**ウ**のうち，誤っているものを一つ選び，記号を書きなさい。また，その語を正しい語に直して書きなさい。

> 政府は，税金や国債の発行などによって収入（歳入）を得て，それをもとにして支出（歳出）を行っている。政府によるこのような活動は**ア**財政と呼ばれている。租税のうち，納める人と実際に負担する人が同じ税は**イ**直接税である。租税の負担において公平をはかるため，所得税については，所得が多くなるにつれて税率が高くなる**ウ**均衡価格のしくみが設けられている

(2)

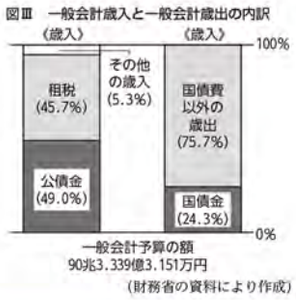

次の文は，いの国債残高について，**図Ⅰ**から読み取って考察した内容である。文中の［　　］から適切なものを1つ選び，記号を書きなさい。また，文中の（　b　）に入れるのに適している内容を，「公債金」「租税」の二語を用いて簡潔に書きなさい。

図Ⅰ　図Ⅲ　一般会計歳入と一般会計歳出の内訳

（財務省の資料により作成）

> ・歳入において，「租税」は税金から得られる収入の額を表し，「公債金」は国債を発行して借り入れた資金の返済を行う額を表している。
> ・歳出における「国債費」は，国債の発行により借り入れた資金の返済を行う額を表している。
> ・歳入における「公債金」から歳出における「国債費」を引いた額をx円とするとa〔ア　$x<0$　　イ　$x>0$〕となると，国債残高は減少する。
> ・国債残高を減少させることについて，歳入における「公債金」と「租税」の二つの点から考察すると，歳出の総額を変更しない場合，（　b　）ことによって国債残高は減少する。

2　各10点

記号

(1)

正

a

(2)

b